Naam:

REKENEN

groep 3

Maak de rekensommen en vul de uitkomst in.

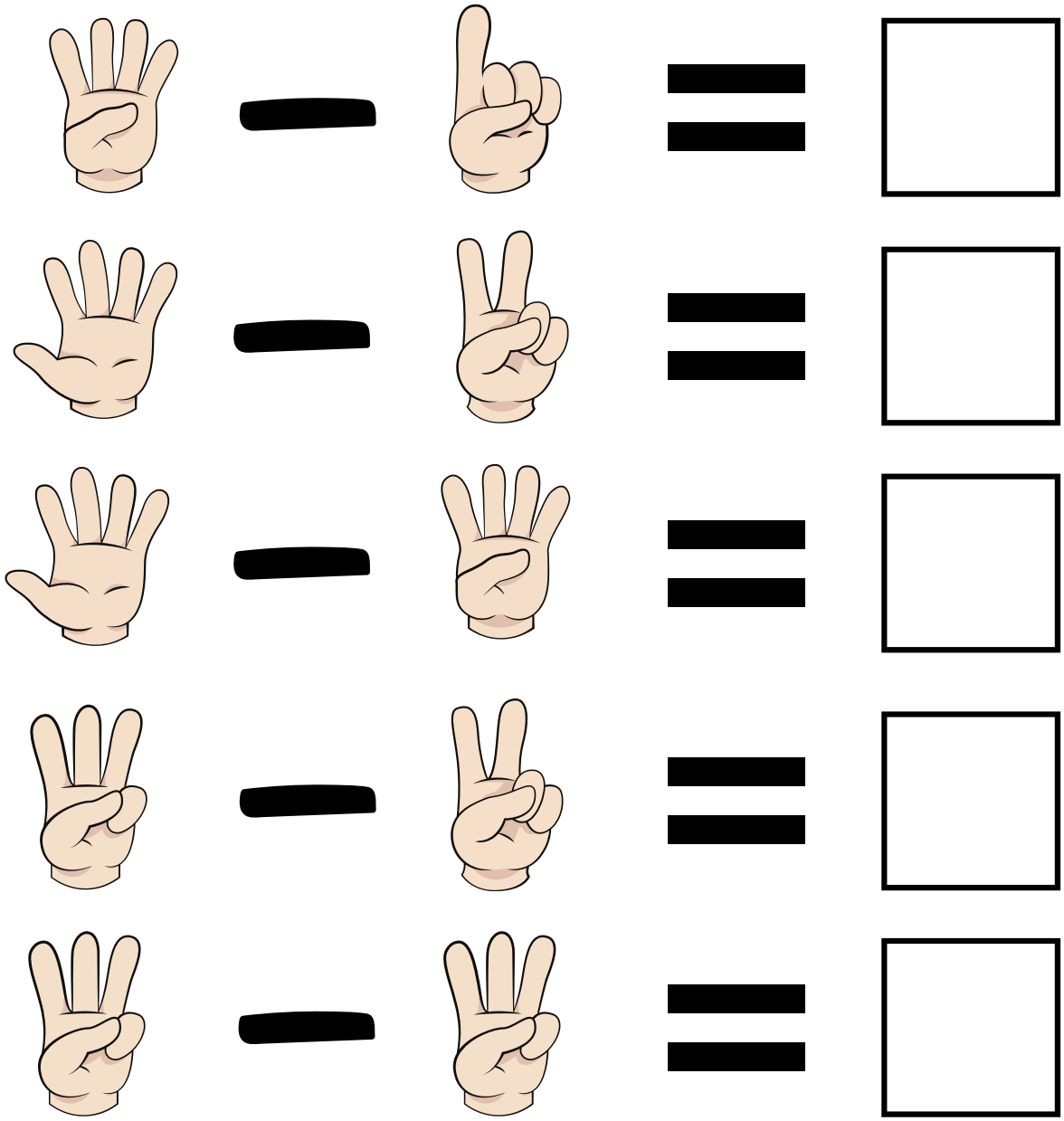